3．「ひきざん」を しよう！

がつ　　にち

47 しきを つくって けいさん しよう！

もんだい
パンダぐみと リスぐみでは どっちが
なんにん おおいかな？

パンダぐみ

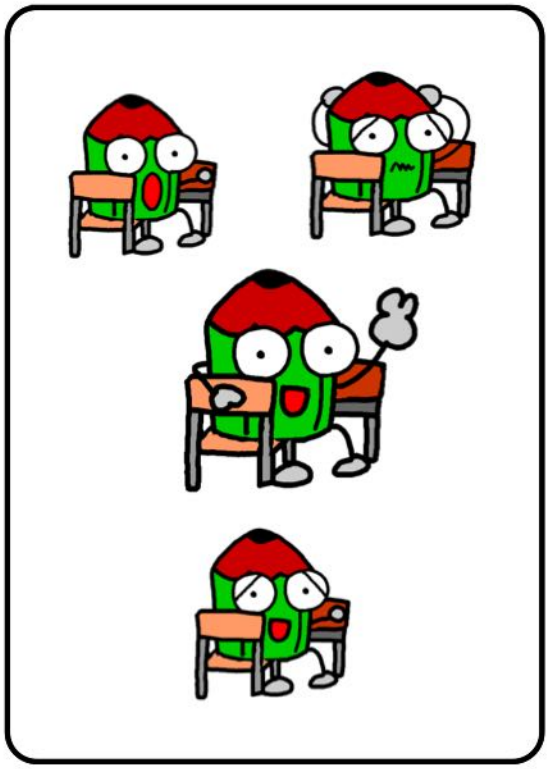

リスぐみ

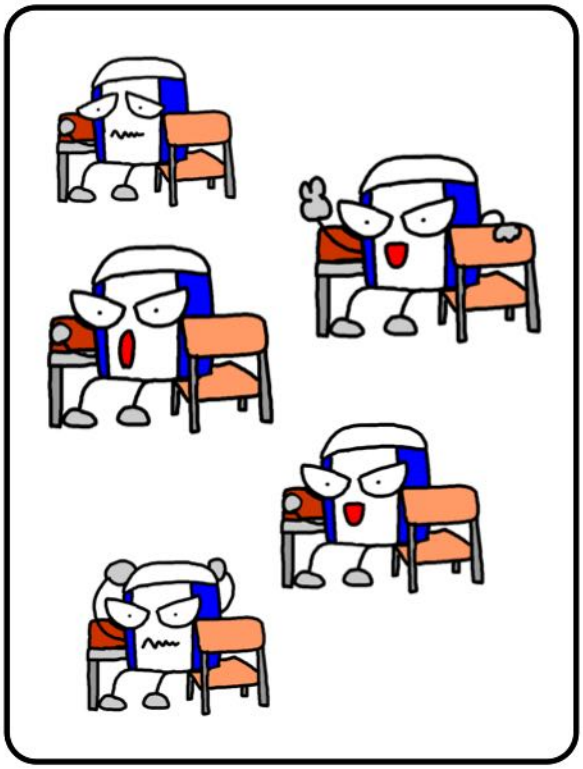

いちれつに ならべて みよう！

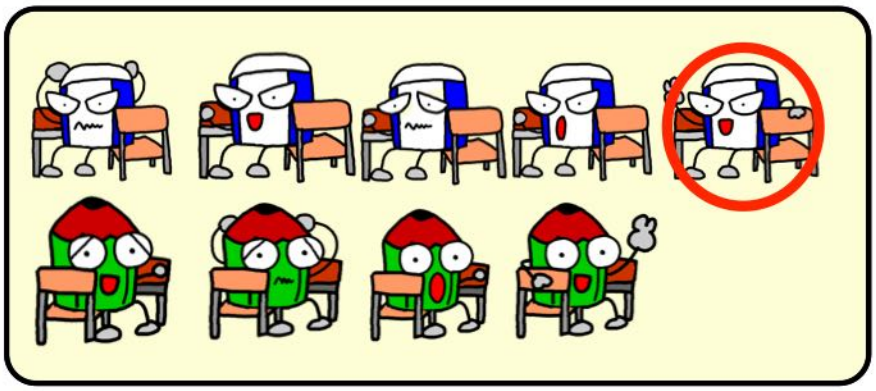

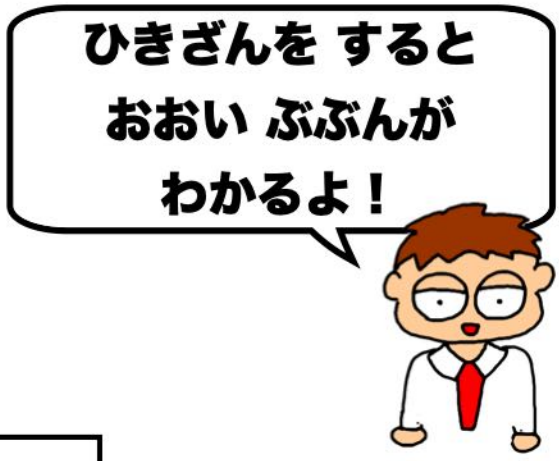

しき　　ー　　＝

こたえ　　が　　**にん おおい**

©NAKAYOSHIGAKUEN